BÀI 10: QUÁ TRÌNH NỘI SINH VÀ NGOẠI SINH.
CÁC DẠNG ĐỊA HÌNH CHÍNH. KHOÁNG SẢN

Giải bài 3 trang 36 SBT Địa lí 6 Chân trời sáng tạo

Hãy ghi tên thích hợp cho các dạng địa hình sau:

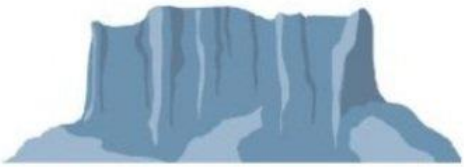	.....
.....	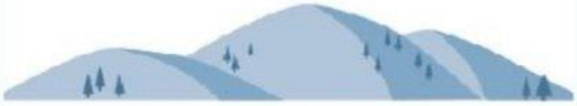
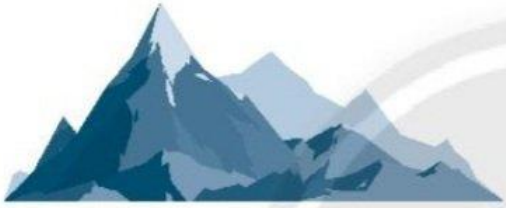	.....
.....	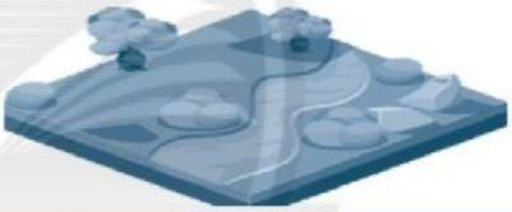

Hình 10.2. Các dạng địa hình trên Trái Đất

Phương pháp:

Dựa vào hiểu biết của em về các dạng địa hình trên Trái Đất:

Các dạng địa hình chính trên Trái Đất gồm: núi, đồng bằng, cao nguyên và đồi.

Giải chi tiết:

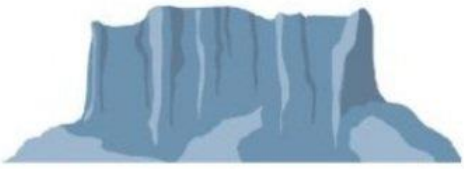	Cao nguyên .....
Đồi	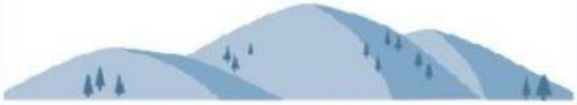
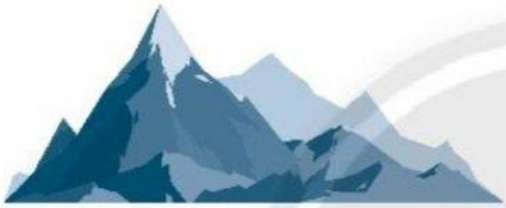	Núi .....
Đồng bằng	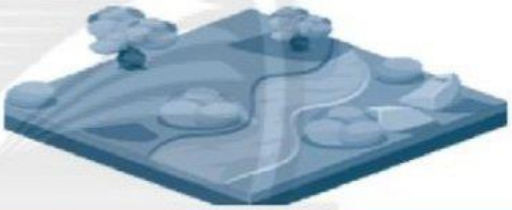

Hình 10.2. Các dạng địa hình trên Trái Đất